Lundi 18 mai

Maths

Chaque enfant veut emporter à la plage un seau et une pelle.

Une seule caisse contient les jouets qu'il leur faut.

Ecris dans la case le numéro de la bonne caisse.

Caisse n° …..

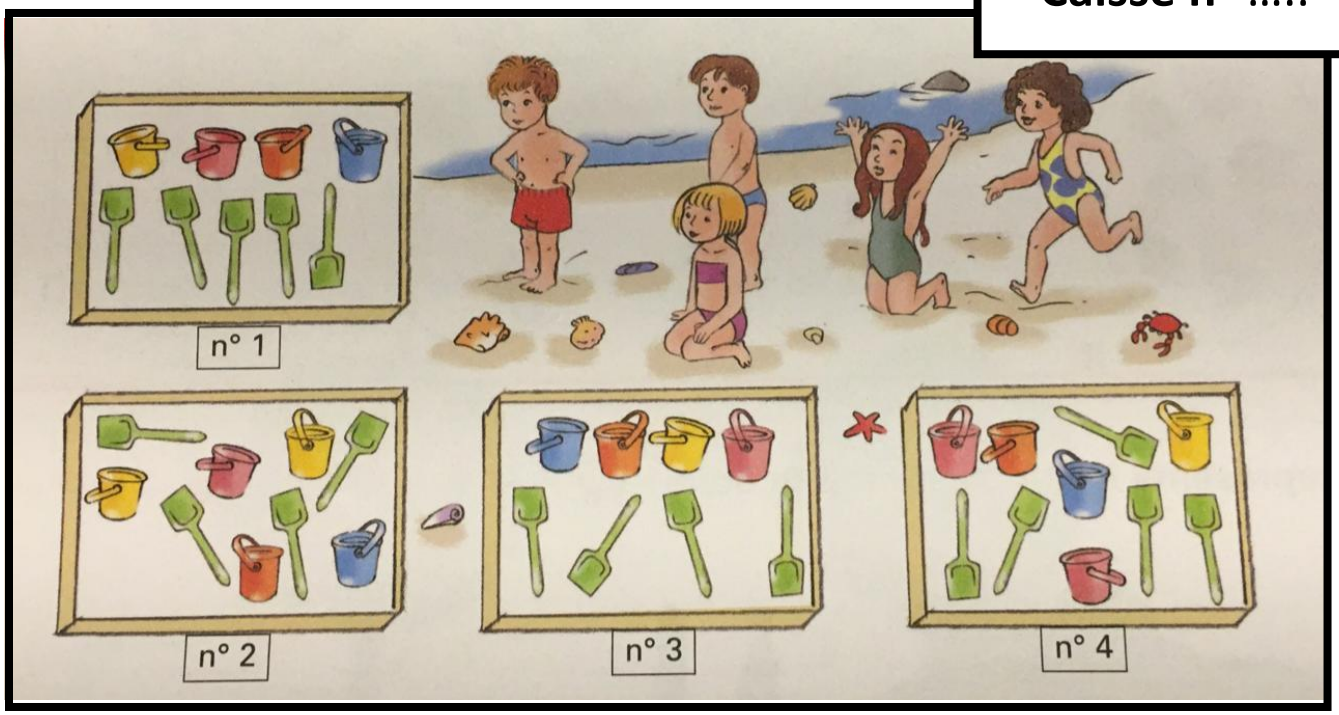

Situations additives

1-

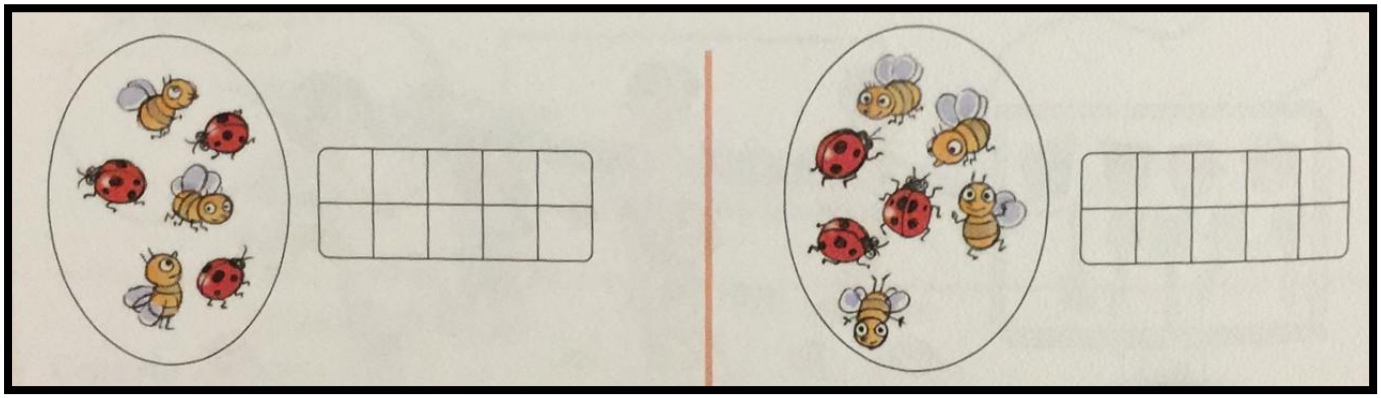

Représente les abeilles par des ronds bleus.

Représente les coccinelles par des ronds rouges.

1- Represente la situation dans la boite : 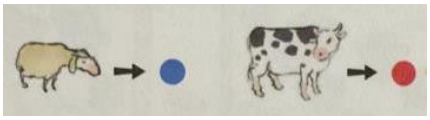

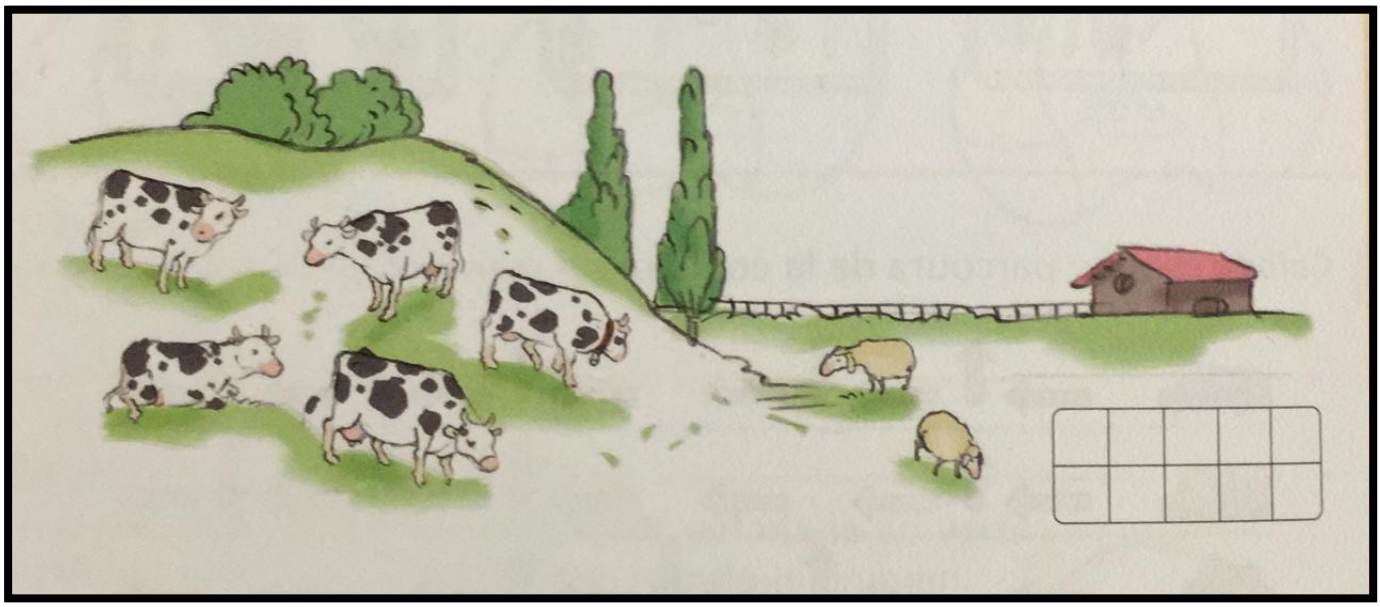

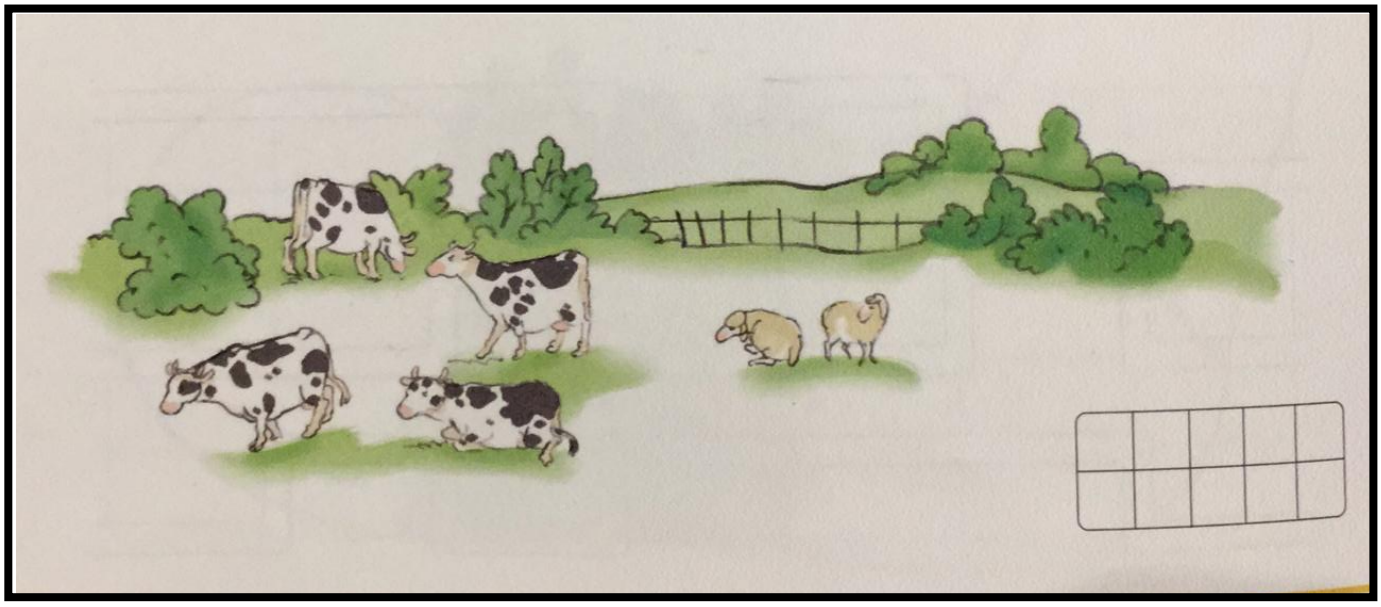

2-

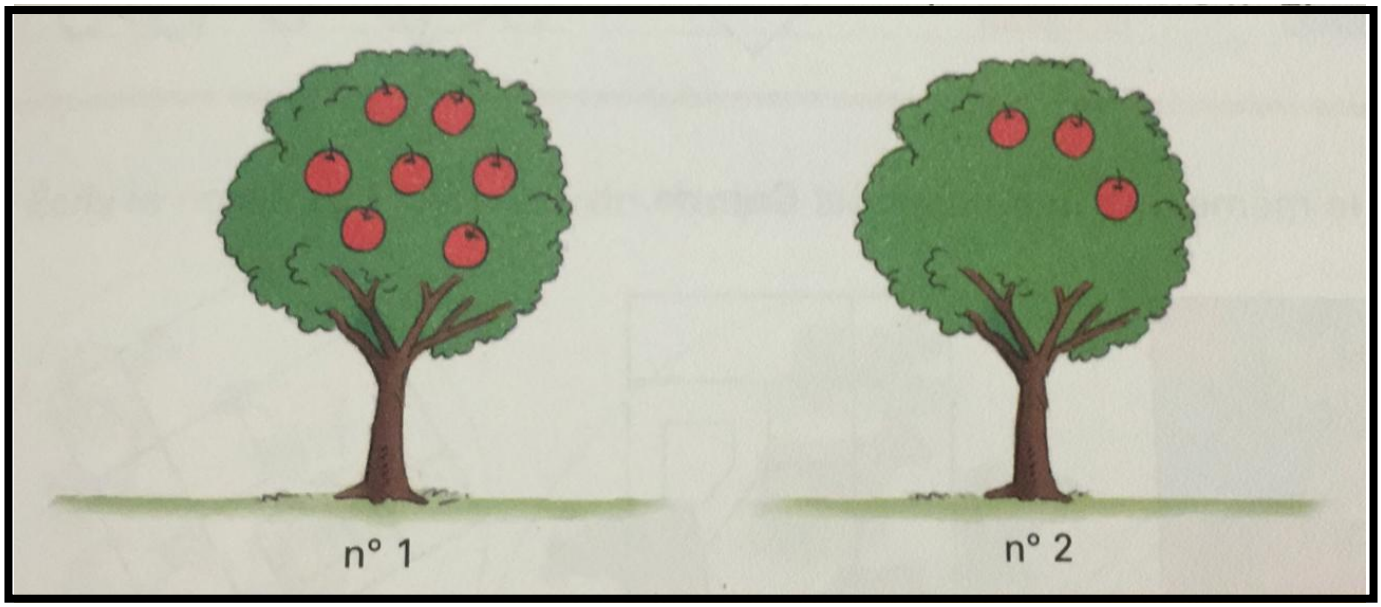

Des pommes sont tombées. Dessine-les au pied de l'arbre n˚2.